Kanton Zürich
Bildungsdirektion

Aufnahmeprüfung 2019 für die Berufsmaturitätsschulen des Kantons Zürich

Mathematik — Serie: B1

Dauer: 90 Minuten

Hilfsmittel:
- Zeichenutensilien, Taschenrechner, keine Formelsammlung
- Taschenrechner, welche leistungsfähiger sind als übliche Sekundarschulrechner, dürfen nicht verwendet werden. Dies gilt insbesondere für Rechner mit einem CAS und grafikfähige Rechner.

Vorschriften:
- Lösen Sie die Aufgabe im dafür vorgesehenen Feld.
- Bei Platzmangel benutzen Sie das Zusatzblatt ganz hinten.
- Der Lösungsweg muss vollständig ersichtlich sein.
- Ungültiges ist zu streichen. Bleistift ist nur für Zeichnungen zulässig.
- Unterstreichen Sie die Ergebnisse doppelt.

Bewertung:
- Die Prüfung umfasst 14 Aufgaben mit total 40 Punkten.
- Der Lösungsweg wird mitbewertet.
- Resultate ohne erkennbaren Lösungsweg werden nicht bewertet.

Name: _____

Vorname: _____

Strasse und Nummer: _____

Postleitzahl und Wohnort: _____

Nummer (ohne KV-Schulen): _____

Aufgabe	1	2	3	4	5	6	7	8	9	10	11	12	13	14	Total
Maximale Punktzahl	2	2	4	2	2	3	4	3	4	3	3	3	2	3	40
Erreichte Punktzahl															

Erreichte Punktzahl ..... **Punkte**

Prüfungsnote (auf halbe Noten gerundet) .....

Die Expertin / der Experte:

.....

Diese Prüfungsaufgaben dürfen im Schuljahr 2018/19 nicht im Unterricht verwendet werden.
Eine kommerzielle Verwendung bedarf der Bewilligung der Kommission Berufsmaturität KBM des Kantons Zürich.

Aufgabe 1 **2 P.**

Vereinfachen Sie den Term so weit wie möglich.

$$\sqrt{50x^2 - x^2} + \sqrt{3} \cdot \sqrt{x} \cdot \sqrt{27x}$$

Aufgabe 2 **2 P.**

Vereinfachen Sie den Term so weit wie möglich.

$$(x-2)^2 - (x-1)(x-5)$$

Diese Prüfungsaufgaben dürfen im Schuljahr 2018/19 nicht im Unterricht verwendet werden.
Eine kommerzielle Verwendung bedarf der Bewilligung der Kommission Berufsmaturität KBM des Kantons Zürich.

Aufgabe 3 **4 P.**

Vereinfachen Sie die Terme und kürzen Sie die Resultate so weit wie möglich.

a) $\frac{5x}{2} : \frac{15}{4} - \frac{2x}{21} \cdot \frac{7}{6}$

b) $\frac{4xy + 4y^2}{x^2 - 2xy + y^2} \cdot \frac{6(x-y)^2}{x+y}$

Diese Prüfungsaufgaben dürfen im Schuljahr 2018/19 nicht im Unterricht verwendet werden.
Eine kommerzielle Verwendung bedarf der Bewilligung der Kommission Berufsmaturität KBM des Kantons Zürich.

Aufgabe 4 **2 P.**

Berechnen Sie die Lösung der Gleichung.

$$-\frac{x}{8}-2x=\frac{x-12}{4}-\frac{1}{2}+\frac{x}{8}$$

Aufgabe 5 **2 P.**

a) Berechnen Sie und geben Sie das Resultat in cm^2 an.

$0.00001\,km^2+0.5\,m^2+30'000\,mm^2=$ _____ cm^2

b) Berechnen Sie und geben Sie das Resultat in dl an.

$0.3\,m^3+700\,cl+40'000\,cm^3=$ _____ dl

Diese Prüfungsaufgaben dürfen im Schuljahr 2018/19 nicht im Unterricht verwendet werden.
Eine kommerzielle Verwendung bedarf der Bewilligung der Kommission Berufsmaturität KBM des Kantons Zürich.

Aufgabe 6 **3 P.**

Bei einer Autovermietung stehen am Montag insgesamt 56 rote und weisse Wagen.
Bis am Mittwoch wurden von jeder Farbe 4 Wagen abgeholt.
Nun beträgt die Anzahl der weissen Wagen genau fünf Siebtel der roten Wagen.

Berechnen Sie die Anzahl der roten Wagen am Montag.

Für die volle Punktzahl wird eine Gleichung verlangt.

Diese Prüfungsaufgaben dürfen im Schuljahr 2018/19 nicht im Unterricht verwendet werden.
Eine kommerzielle Verwendung bedarf der Bewilligung der Kommission Berufsmaturität KBM des Kantons Zürich.

Aufgabe 7 **4 P.**

a) Ein Kapital von CHF 51'000.– wird 120 Tage lang verzinst.
Der Zins beträgt CHF 17.–. Berechnen Sie den Jahreszinssatz in Prozent.

b) An einem Wettbewerb sind 60 % der teilnehmenden Personen Frauen.
94 % der Frauen haben die korrekte Antwort auf die Wettbewerbsfrage notiert.
45 Frauen haben eine falsche Antwort gegeben.

1) Berechnen Sie die gesamte Anzahl Teilnehmerinnen und Teilnehmer am Wettbewerb.

2) 8 % der Männer haben eine falsche Antwort notiert.
Berechnen Sie den prozentualen Anteil aller Teilnehmerinnen und Teilnehmer, die die korrekte Antwort gegeben haben.

Diese Prüfungsaufgaben dürfen im Schuljahr 2018/19 nicht im Unterricht verwendet werden.
Eine kommerzielle Verwendung bedarf der Bewilligung der Kommission Berufsmaturität KBM des Kantons Zürich.

Aufgabe 8 **3 P.**

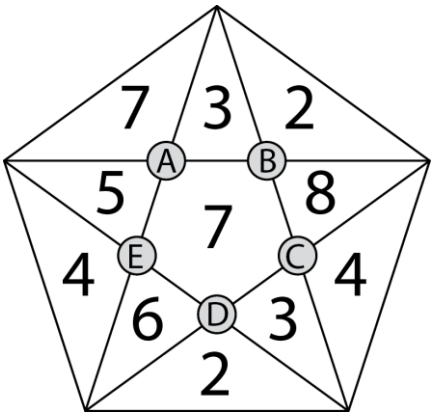

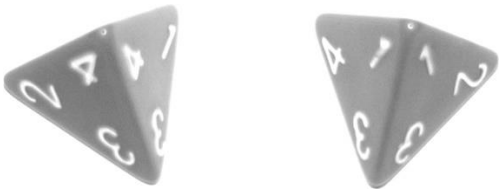

Beim folgenden Spiel können Sie Ihre Spielfigur auf Feld A, B, C, D oder E setzen.

Anschliessend würfeln Sie mit zwei Tetraedern mit den Zahlen 1 bis 4 und addieren die gewürfelten Zahlen.

Falls Ihre Spielfigur auf einem Feld steht, das an die gewürfelte Summe angrenzt, erhalten Sie einen Punkt.

Beispiel Tetraeder: Im linken Fall wurde die Zahl 4, im rechten Fall die Zahl 1 gewürfelt.

a) Berechnen Sie die Wahrscheinlichkeit, auf Feld B einen Punkt zu gewinnen.

b) Es wird 1'000-mal gewürfelt. Wie viele Punkte erwarten Sie mit Ihrer Spielfigur auf Feld D zu gewinnen? Sind es eher 300, 400, 500, 600 oder 700 Punkte?
Begründen Sie Ihre Antwort mit einer Rechnung.

Diese Prüfungsaufgaben dürfen im Schuljahr 2018/19 nicht im Unterricht verwendet werden.
Eine kommerzielle Verwendung bedarf der Bewilligung der Kommission Berufsmaturität KBM des Kantons Zürich.

Aufgabe 9 **4 P.**

a)

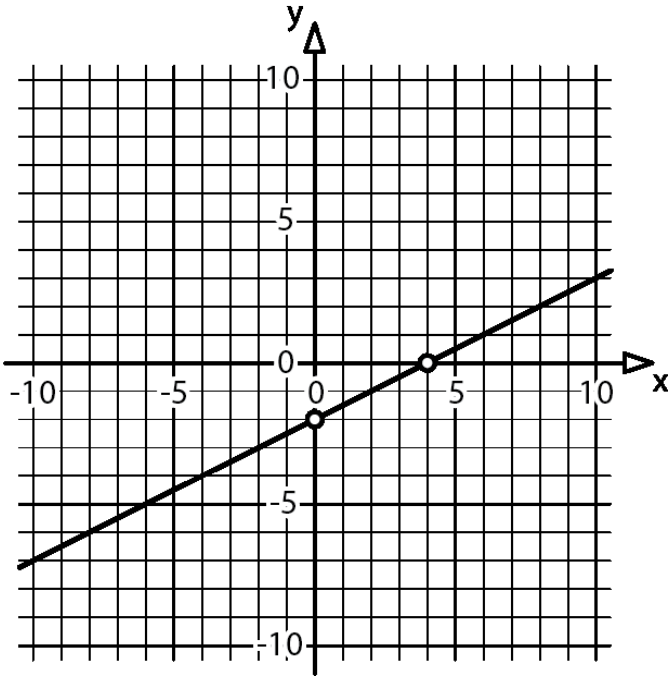

Bestimmen Sie die Funktionsgleichung der abgebildeten Geraden.

Ihre Antwort: y = _____

b)

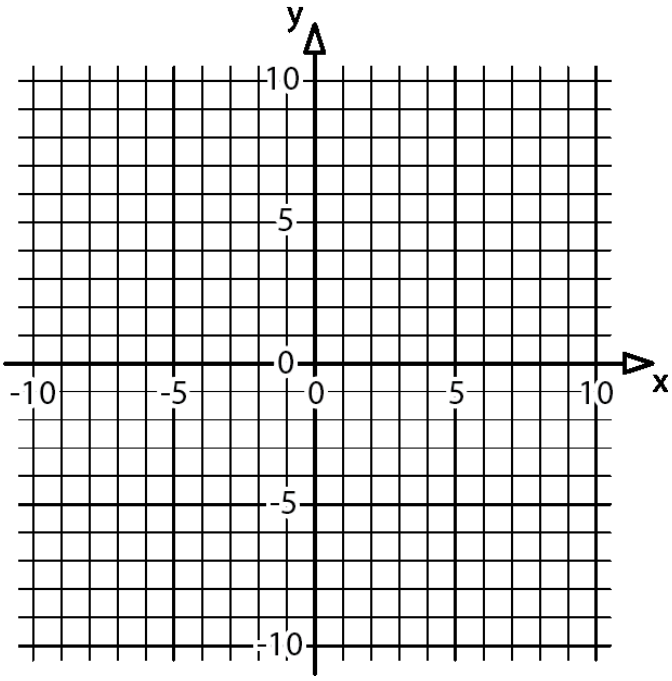

Zeichnen Sie die Gerade mit der Funktionsgleichung $y = -0.6x + 3$.

Diese Prüfungsaufgaben dürfen im Schuljahr 2018/19 nicht im Unterricht verwendet werden.
Eine kommerzielle Verwendung bedarf der Bewilligung der Kommission Berufsmaturität KBM des Kantons Zürich.

c) Bestimmen Sie die Funktionsgleichung derjenigen Geraden, welche parallel zur Geraden mit der Funktionsgleichung $y = -5x - 3$ verläuft und die y-Achse bei $y = 5$ schneidet.

d) Berechnen Sie die x-Koordinate des Schnittpunktes der beiden Geraden mit den Funktionsgleichungen $y = -4x + 60$ und $y = 38x - 150$.

Diese Prüfungsaufgaben dürfen im Schuljahr 2018/19 nicht im Unterricht verwendet werden.
Eine kommerzielle Verwendung bedarf der Bewilligung der Kommission Berufsmaturität KBM des Kantons Zürich.

Aufgabe 10 **3 P.**

a)

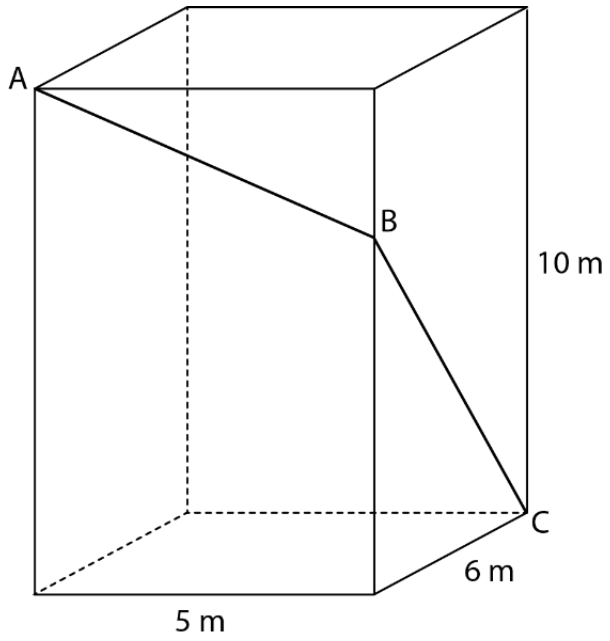

Im folgenden Quader hat die Strecke BA eine Steigung von 50 %.
Berechnen Sie die Steigung der Strecke CB in Prozent.

b)

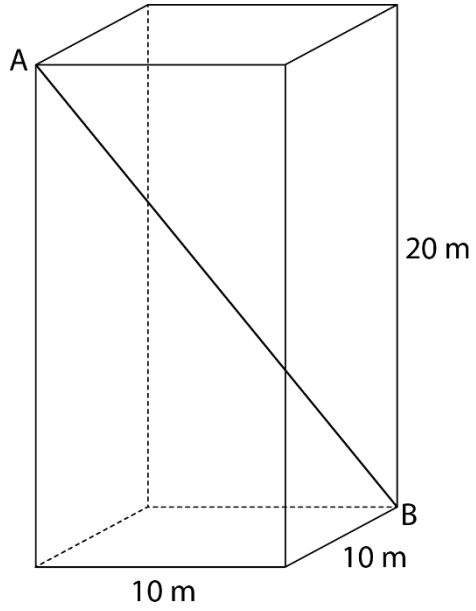

Gegeben ist der folgende Quader.
Berechnen Sie die Steigung der Strecke BA in Prozent. Genauigkeit: 1 Dezimale.

Diese Prüfungsaufgaben dürfen im Schuljahr 2018/19 nicht im Unterricht verwendet werden.
Eine kommerzielle Verwendung bedarf der Bewilligung der Kommission Berufsmaturität KBM des Kantons Zürich.

Aufgabe 11 **3 P.**

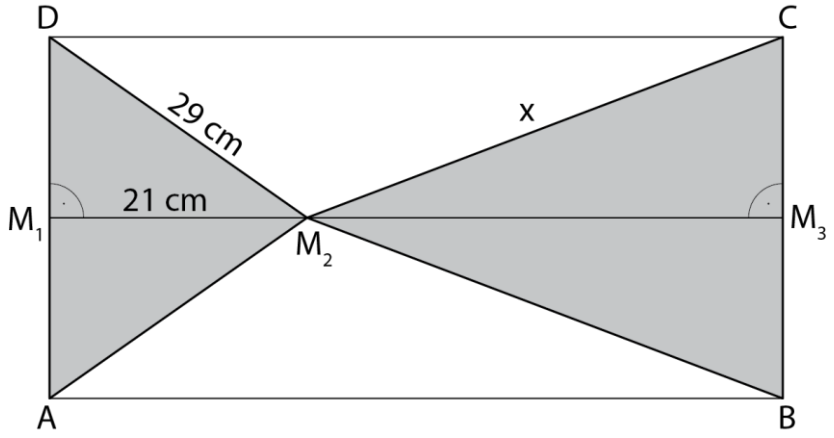

Gegeben ist folgende Figur:

Der Flächeninhalt der grau markierten Figur beträgt 2'400 cm^2. Berechnen Sie x.

Aufgabe 12 **3 P.**

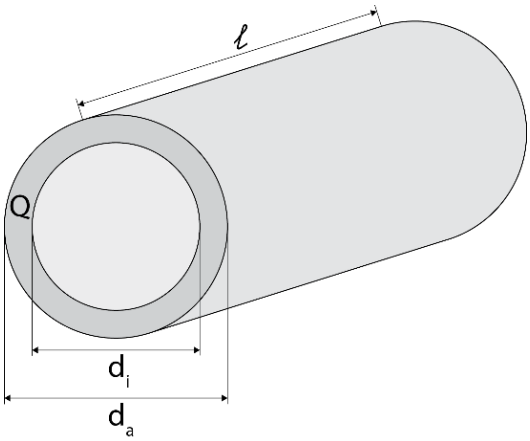

Ein Rohr hat:

- einen Innendurchmesser d_i von 7 cm
- eine Länge ℓ von 50 cm
- eine Querschnittsfläche Q von 5 cm^2

Genauigkeit für alle Teilaufgaben: 1 Dezimale.

a) Das Rohr wird mit Wasser gefüllt. Berechnen Sie, wie viele cm^3 Wasser im Rohr Platz haben.

b) Das Rohr wird aus Aluminium gefertigt. 1 cm^3 Aluminium wiegt 2.7 g.
Berechnen Sie das Gewicht des Rohres in g.

c) Berechnen Sie den Aussendurchmesser d_a des Rohres in cm.

Diese Prüfungsaufgaben dürfen im Schuljahr 2018/19 nicht im Unterricht verwendet werden.
Eine kommerzielle Verwendung bedarf der Bewilligung der Kommission Berufsmaturität KBM des Kantons Zürich.

Aufgabe 13 **2 P.**

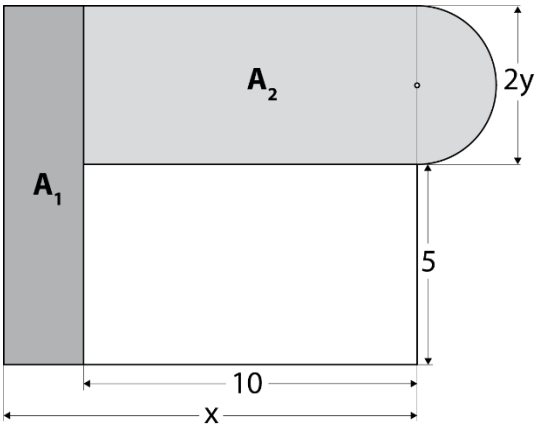

Gegeben ist die rechts abgebildete Figur.

Die Fläche A_1 ist ein Rechteck.

Die Fläche A_2 ist ein Rechteck mit einem angefügten Halbkreis an der rechten Seite.

a) Stellen Sie einen Term für den Flächeninhalt von A_1 auf.
Der Term muss nicht vereinfacht werden.

b) Stellen Sie einen Term für den Flächeninhalt von A_2 auf.
Der Term muss nicht vereinfacht werden.

Diese Prüfungsaufgaben dürfen im Schuljahr 2018/19 nicht im Unterricht verwendet werden.
Eine kommerzielle Verwendung bedarf der Bewilligung der Kommission Berufsmaturität KBM des Kantons Zürich.

Aufgabe 14 **3 P.**

a)

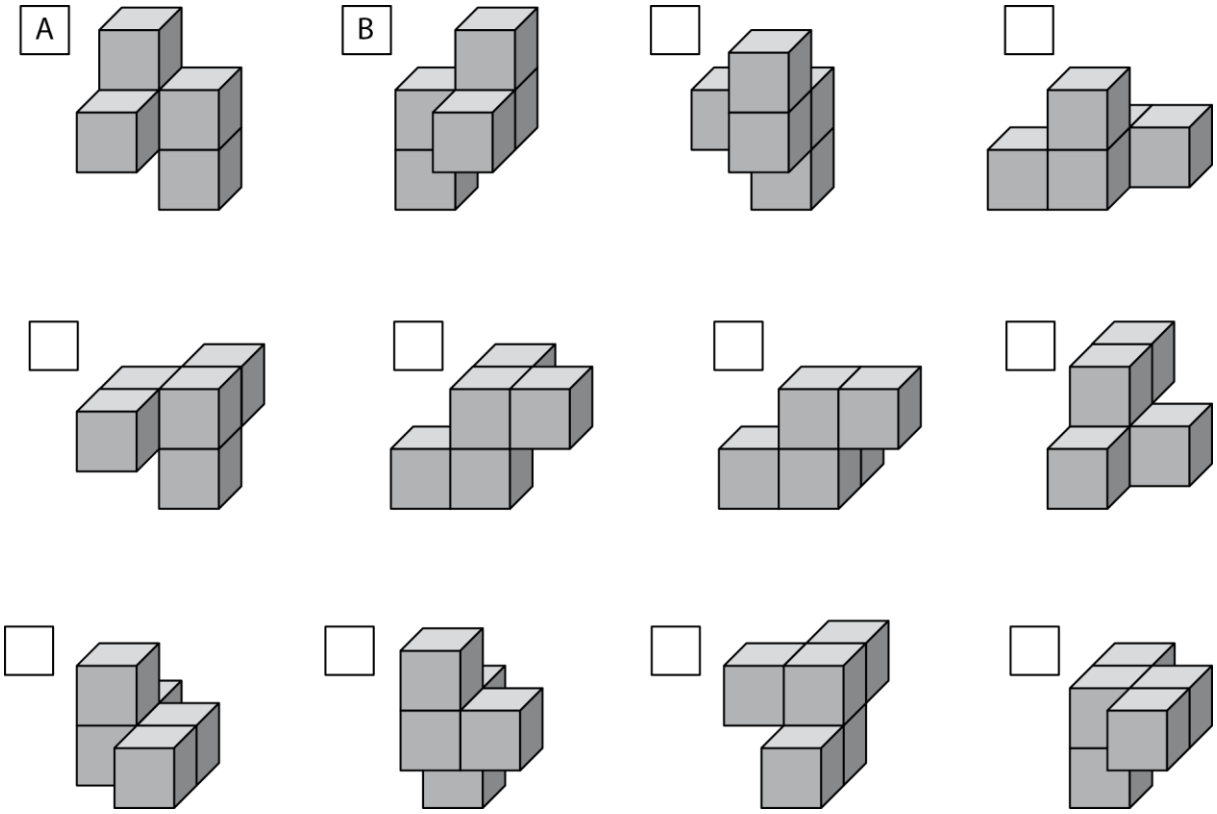

Die beiden Würfelkörper A und B sind unten in verschiedenen Lagen abgebildet.

Bestimmen Sie, welche 5 Abbildungen vom Würfelkörper A und welche 5 Abbildungen vom Würfelkörper B sind.

Diese Prüfungsaufgaben dürfen im Schuljahr 2018/19 nicht im Unterricht verwendet werden.
Eine kommerzielle Verwendung bedarf der Bewilligung der Kommission Berufsmaturität KBM des Kantons Zürich.

b)

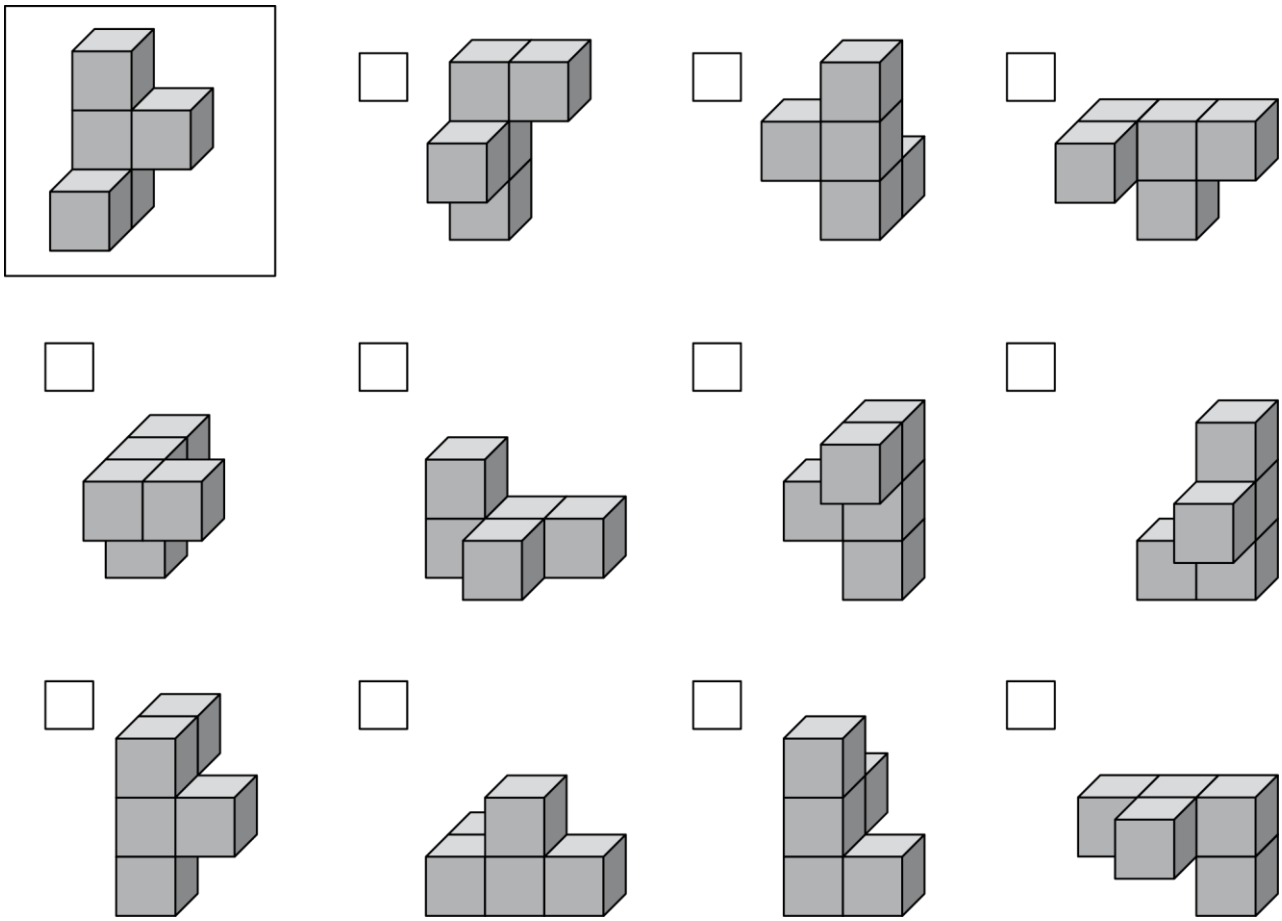

Der oben links eingerahmte Würfelkörper wird ...

erst nach **rechts gekippt**,
dann im **Gegenuhrzeigersinn um 90° gedreht**,
anschliessend nach **hinten gekippt**,
und am Schluss nach **links gekippt**.

Kreuzen Sie die Abbildung an, die den Würfelkörper in seiner neuen Lage zeigt.

Diese Prüfungsaufgaben dürfen im Schuljahr 2018/19 nicht im Unterricht verwendet werden.
Eine kommerzielle Verwendung bedarf der Bewilligung der Kommission Berufsmaturität KBM des Kantons Zürich.

Zusatzblatt 1

Diese Prüfungsaufgaben dürfen im Schuljahr 2018/19 nicht im Unterricht verwendet werden.
Eine kommerzielle Verwendung bedarf der Bewilligung der Kommission Berufsmaturität KBM des Kantons Zürich.

Zusatzblatt 2

Diese Prüfungsaufgaben dürfen im Schuljahr 2018/19 nicht im Unterricht verwendet werden.
Eine kommerzielle Verwendung bedarf der Bewilligung der Kommission Berufsmaturität KBM des Kantons Zürich.

Zusatzblatt 3

Diese Prüfungsaufgaben dürfen im Schuljahr 2018/19 nicht im Unterricht verwendet werden.
Eine kommerzielle Verwendung bedarf der Bewilligung der Kommission Berufsmaturität KBM des Kantons Zürich.

Zusatzblatt 4

Diese Prüfungsaufgaben dürfen im Schuljahr 2018/19 nicht im Unterricht verwendet werden.
Eine kommerzielle Verwendung bedarf der Bewilligung der Kommission Berufsmaturität KBM des Kantons Zürich.